UNIVERSITÀ DI ROMA *SAPIENZA*
FACOLTÀ DI INGEGNERIA CIVILE E INDUSTRIALE
INGEGNERIA AMBIENTE E TERRITORIO
❖
INSEGNAMENTO DI **SCIENZA DELLE COSTRUZIONI**
a.a. 2021-2022
prof. Paolo Casini

(E02)
Problema cinematico per il singolo corpo rigido

Problema 1. Per ognuna delle strutture in *figura 1* si chiede di: **1)** verificare che la struttura sia cinematicamente determinata; **2)** scrivere la matrice cinematica scegliendo come polo il punto A; **3)** determinare la nuova configurazione assunta dal sistema a seguito del cedimento assegnato.

Problema 2. Per ognuna delle strutture in *figura 2* si chiede di: **1)** verificare che la struttura sia cinematicamente determinata; **2)** scrivere la matrice cinematica scegliendo come polo il punto A; **3)** determinare la nuova configurazione assunta dal sistema a seguito del cedimento assegnato.

1

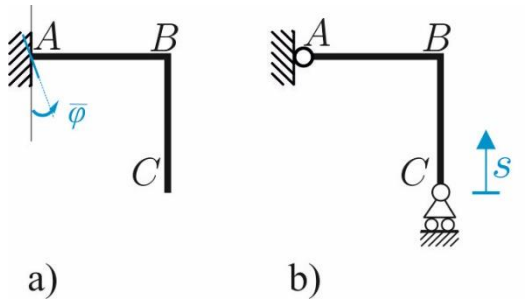

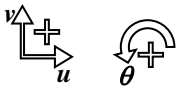

Convenzioni su spostamenti e rotazioni

2

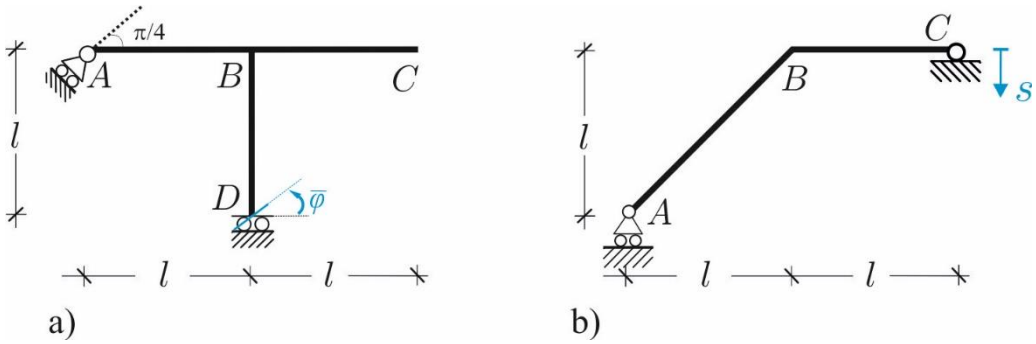

COGNOME.....	PAGINA WEB DEL CORSO:
NOME.....	www.pcasini.it/disg/sdc
MAT.....	Soluzioni: cap. 2, § 2.7 (4° edizione)